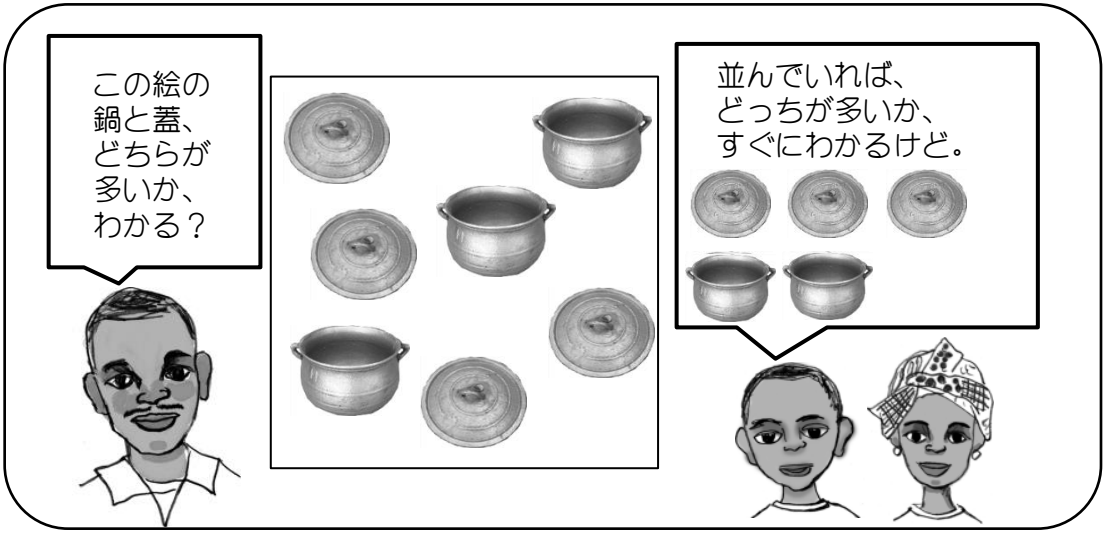

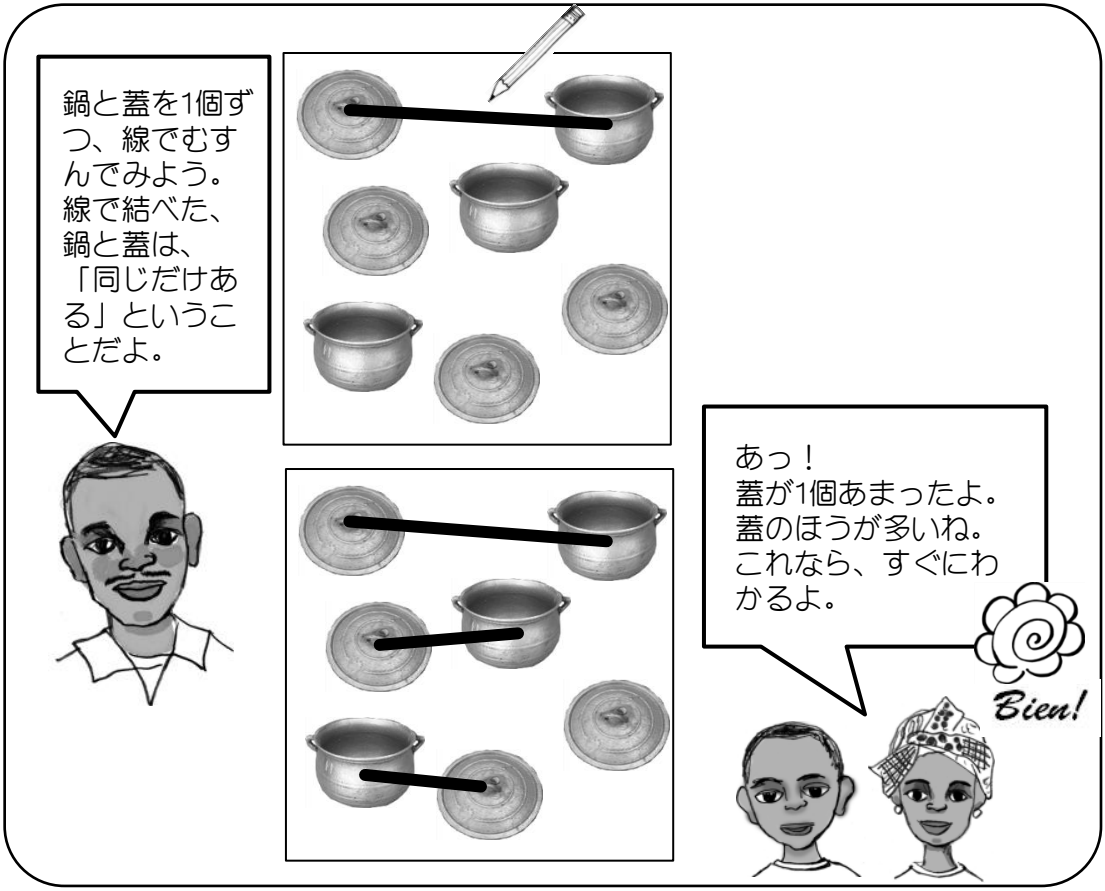

この絵の鍋と蓋、どちらが多いか、わかる？
並んでいれば、どっちが多いか、すぐにわかるけど。

鍋と蓋を1個ずつ、線でむすんでみよう。線で結べた、鍋と蓋は、「同じだけある」ということだよ。
あっ！蓋が1個あまったよ。蓋のほうが多いね。これなら、すぐにわかるよ。
Bien!

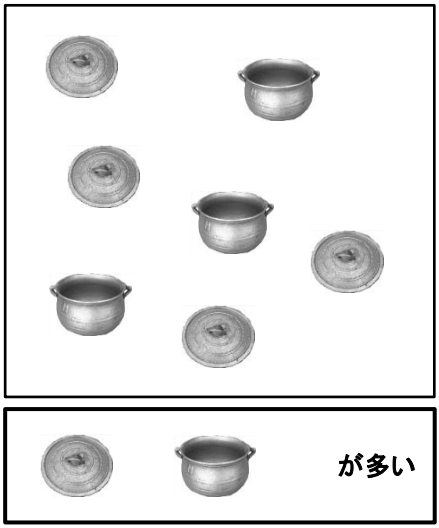

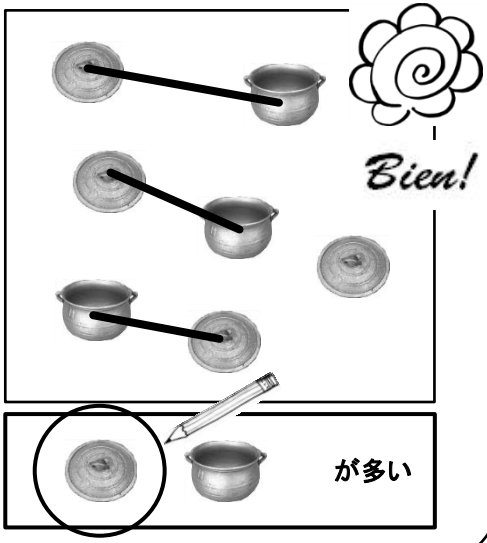

例題 多いほうに、〇をかきましょう。

鍋と蓋を1個ずつ線をひいて
組み合わせていくと
多いほうがわかります。

問題 多いほうに、〇をかきましょう。

①

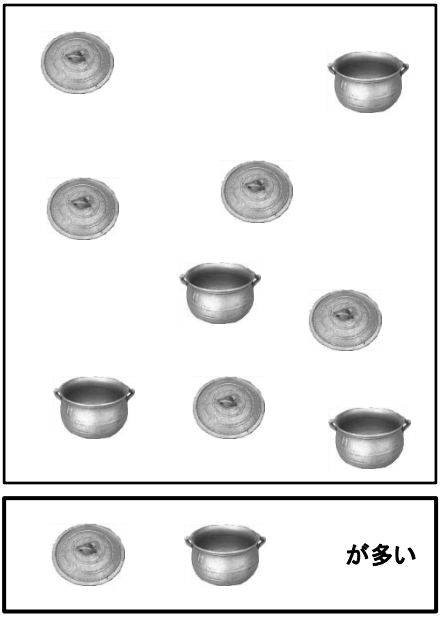

②

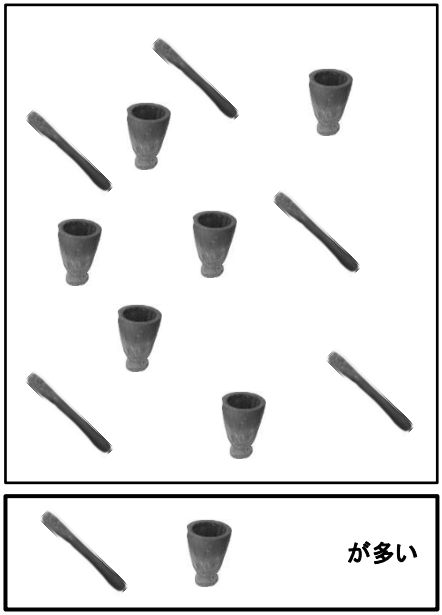

問題 多いほうに、〇をかきましょう。

③

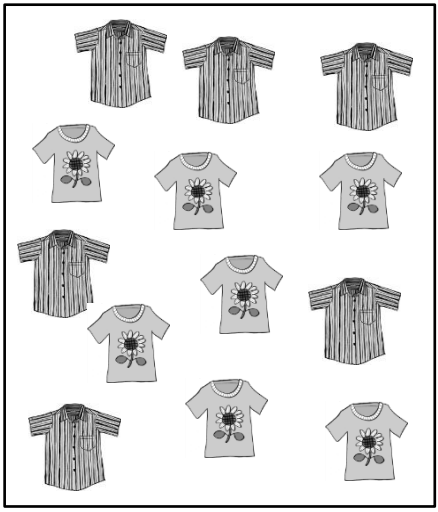

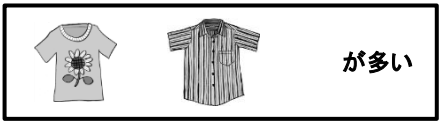

④

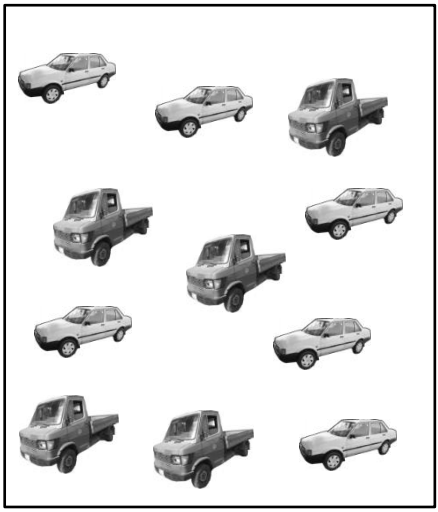

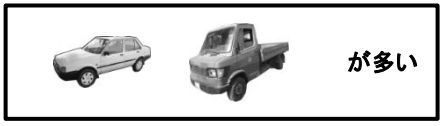

⑤

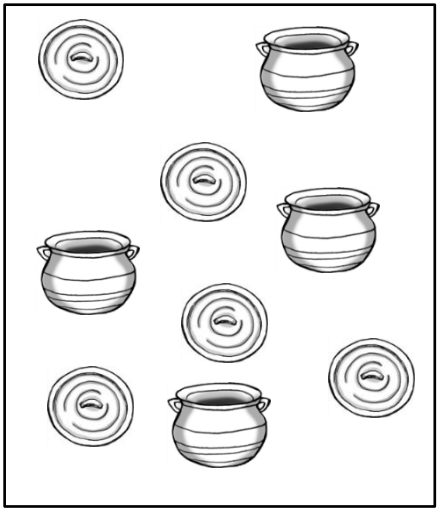

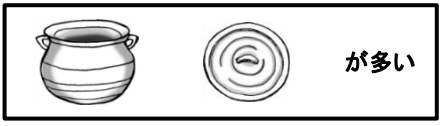

⑥

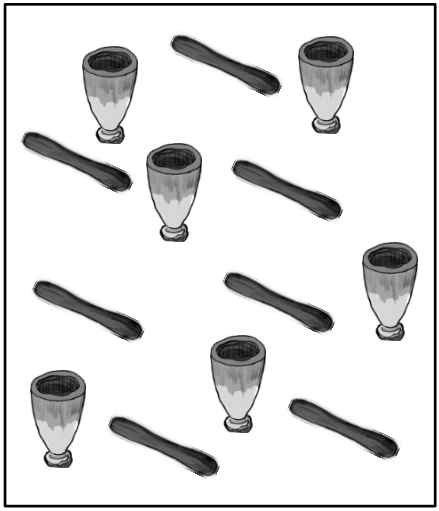

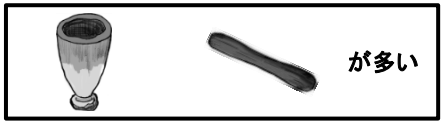

問題 多いほうに、〇をかきましょう。

⑦

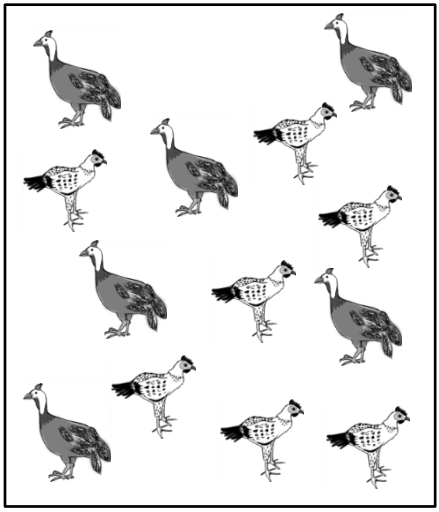

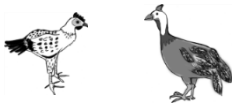

が多い

⑧

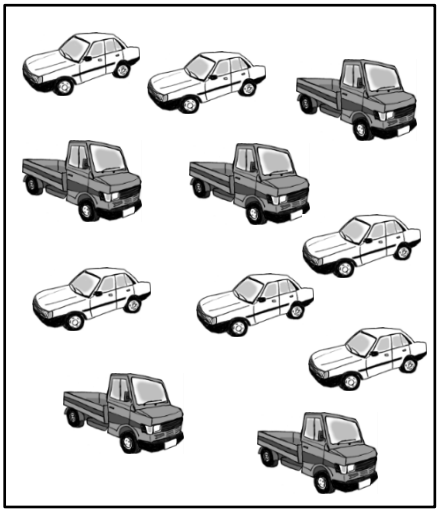

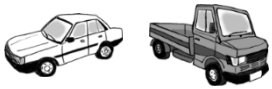

が多い

⑨

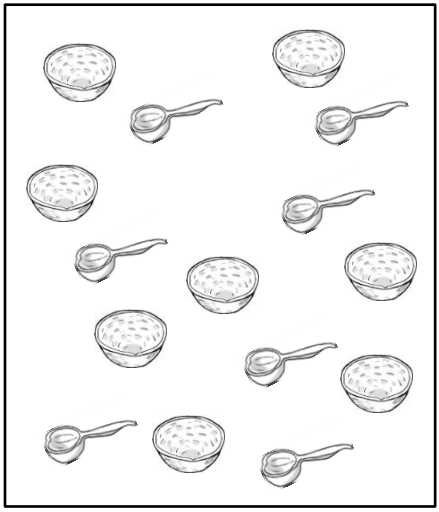

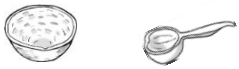

が多い

⑩

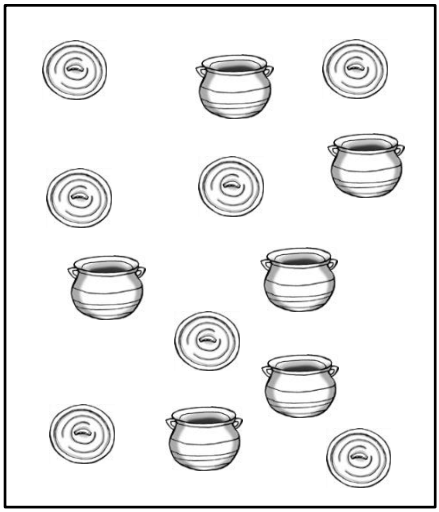

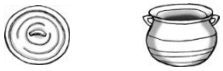

が多い

問題　多いほうに、〇をかきましょう。

⑪

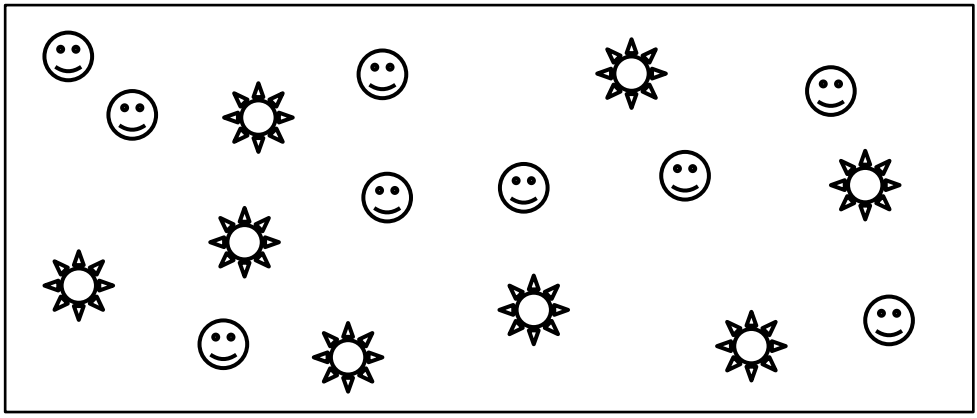

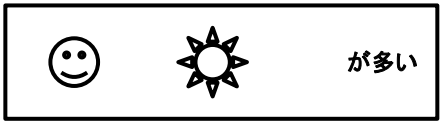

⑫

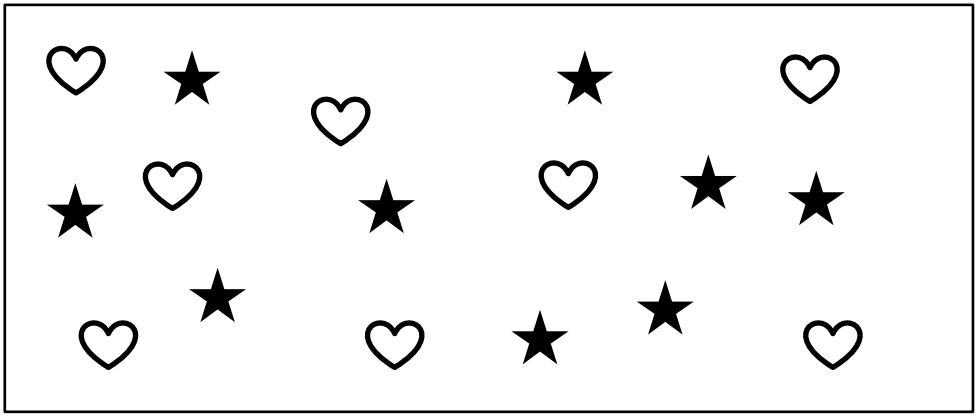

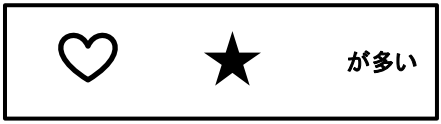